1. Uzupełnij brakujące liczby zgodnie z poleceniem z zabawy w *Żywe liczby*.

a)

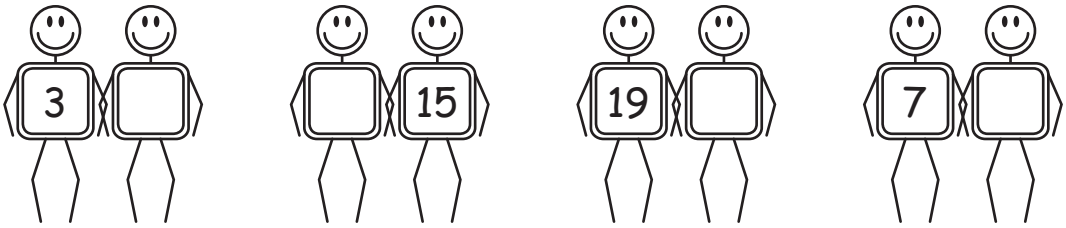

Łączymy się w pary tak, aby suma w parze wyniosła 24.

b)

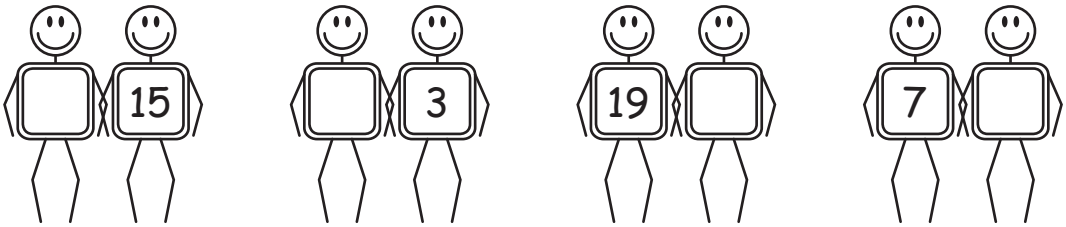

Łączymy się w pary tak, aby różnica w parze była równa 3.

c)

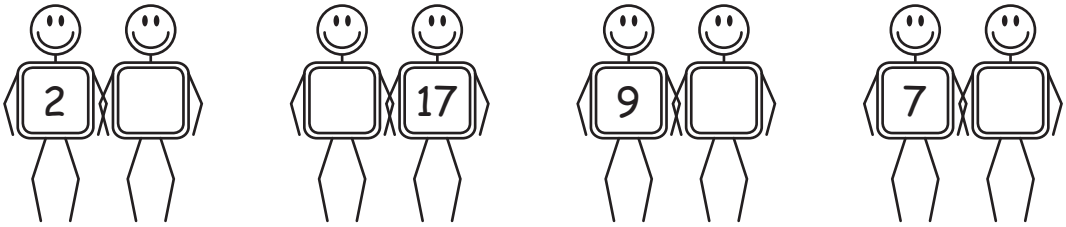

Łączymy się w pary tak, aby jedna liczba była o 3 większa od drugiej.

d)

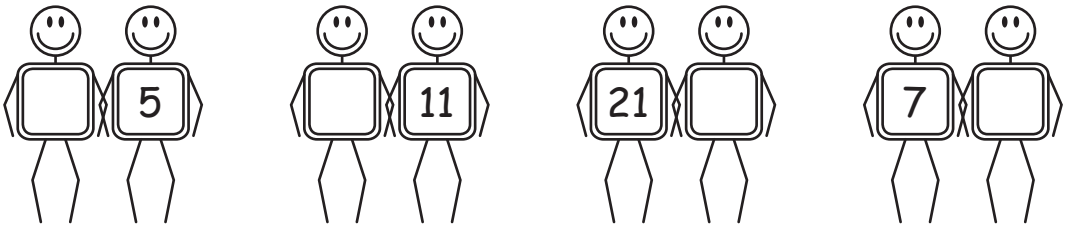

Łączymy się w pary tak, aby jedna liczba była o 3 mniejsza od drugiej.

1. Odgadnij, jakie polecenie padło w zabawie w *Żywe liczby*. Wpisz, zgodnie z nim, brakujące liczby.

a)

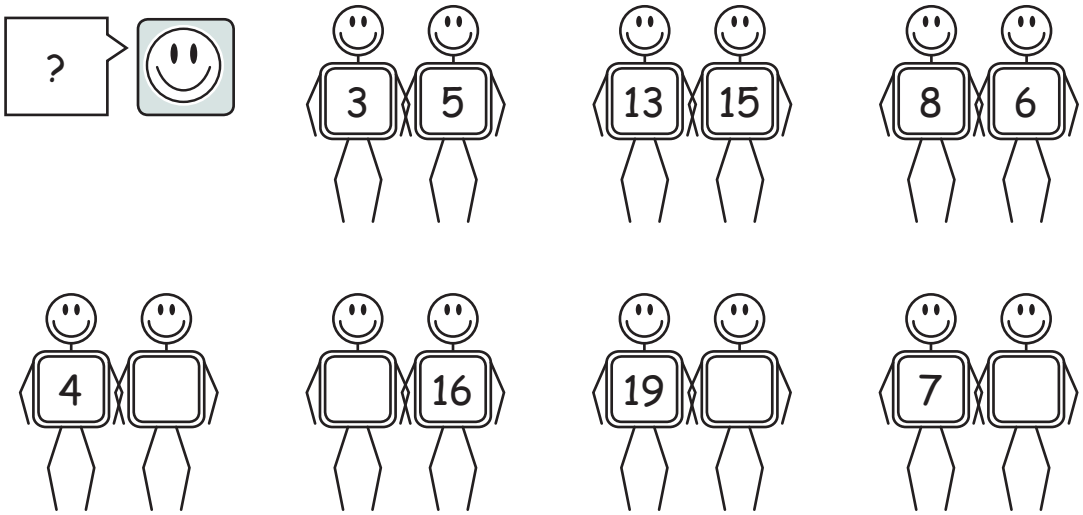

b)

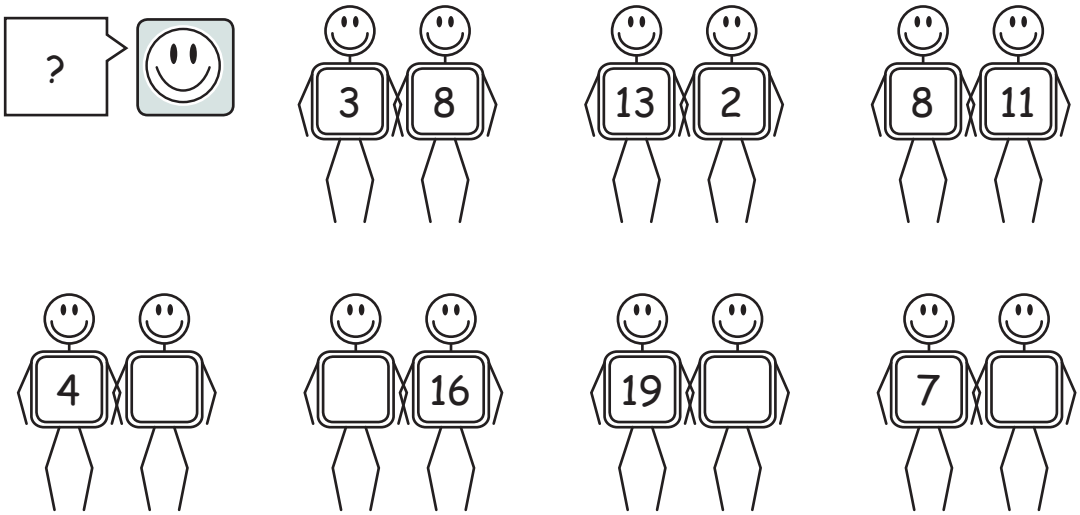

c)

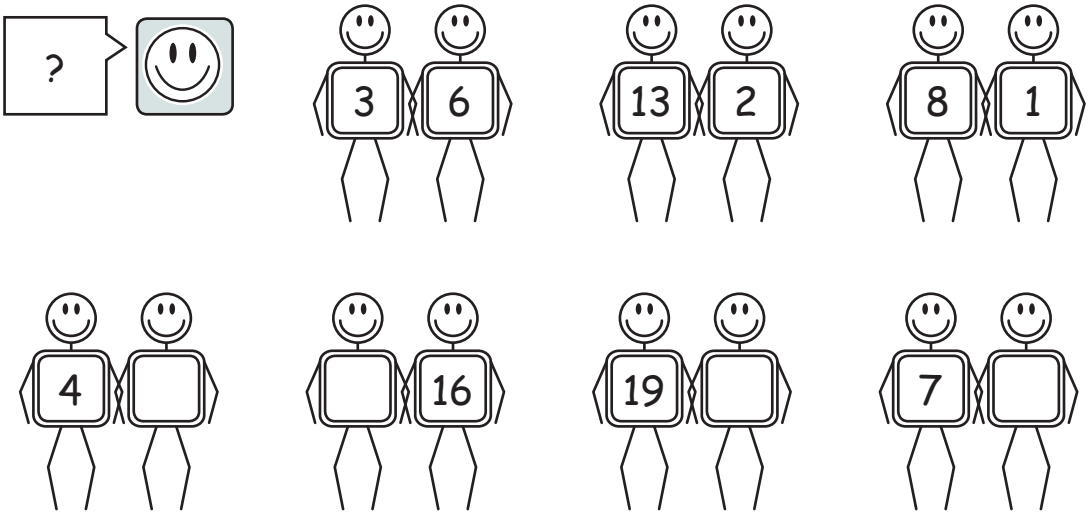

1. W każdym przypadku jedna para źle wykonała polecenie w zabawie w *Żywe liczby*. Zaznacz tę parę i napisz, jakie to było polecenie.

a)

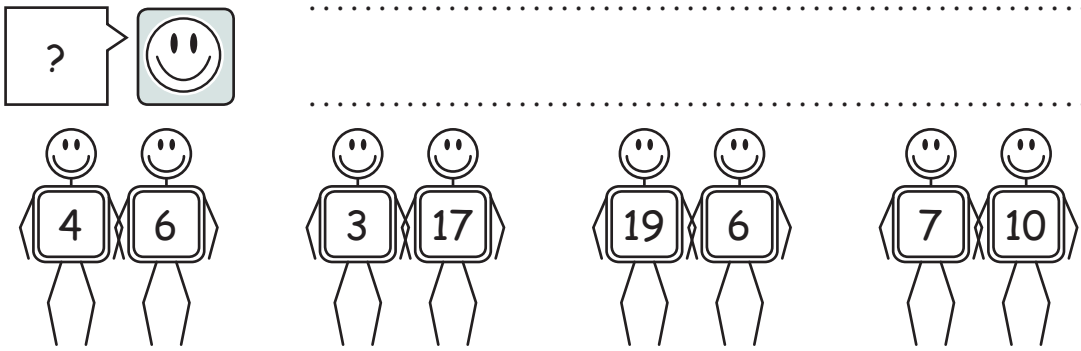

.....

.....

b)

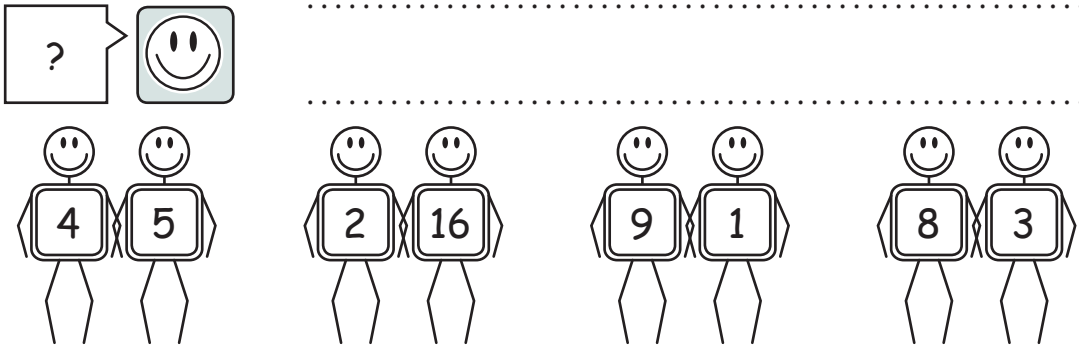

.....

.....

c)

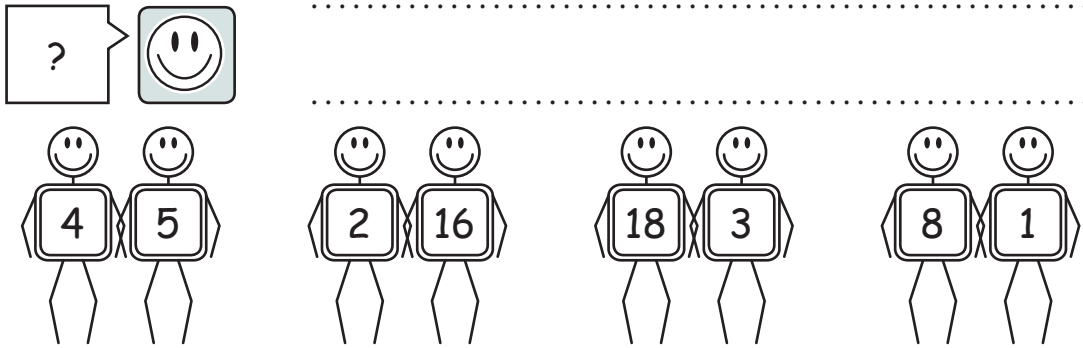

.....

.....

d)

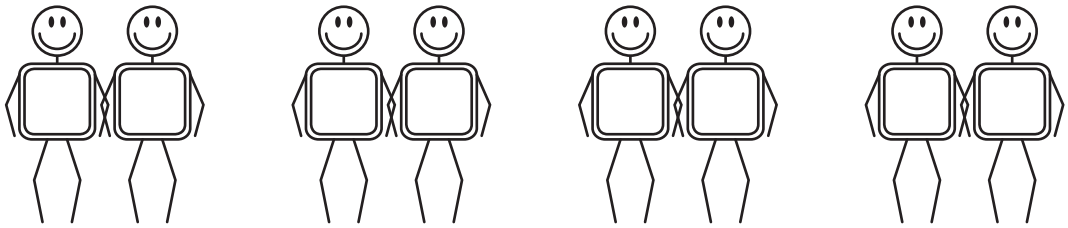

Wymyśl taką zagadkę.